Segunda evaluación

Nombre: _____

1.

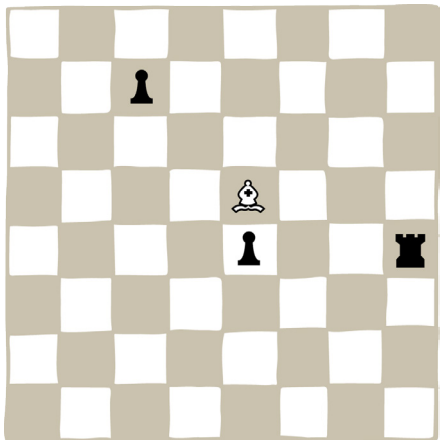

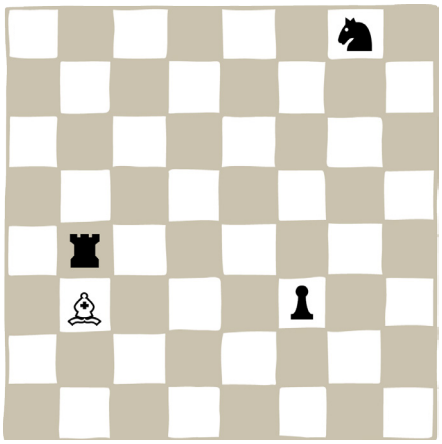

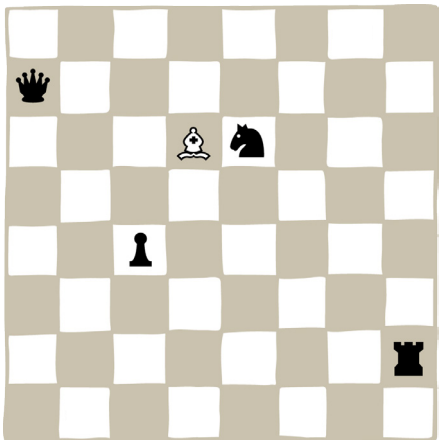

Indica qué puede capturar el alfil blanco en cada diagrama.

2.

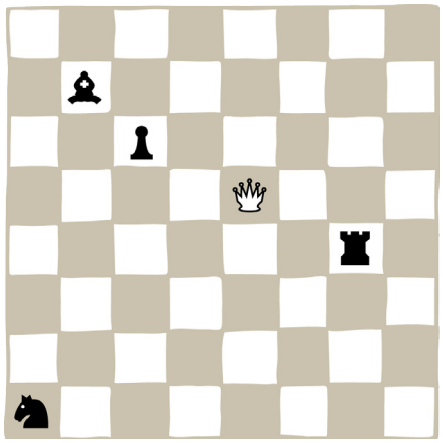

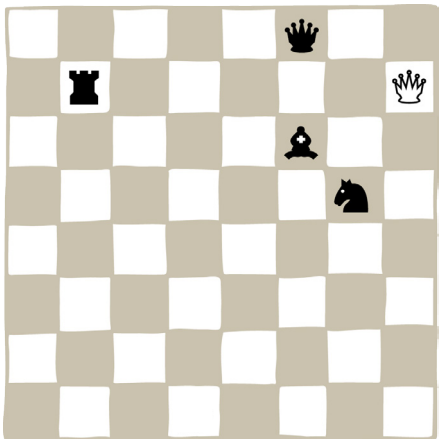

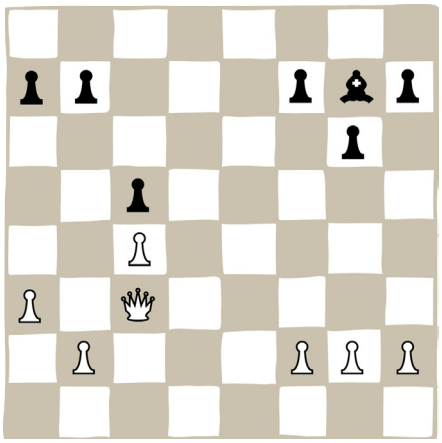

Indica qué puede capturar la dama en cada diagrama.

3.

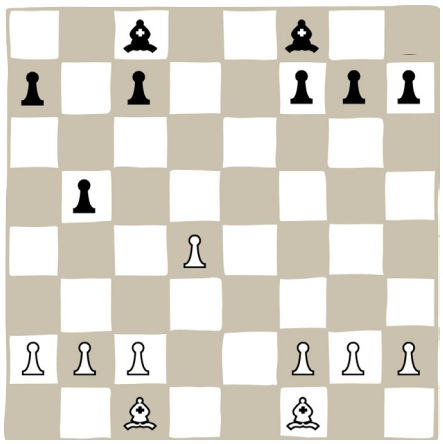

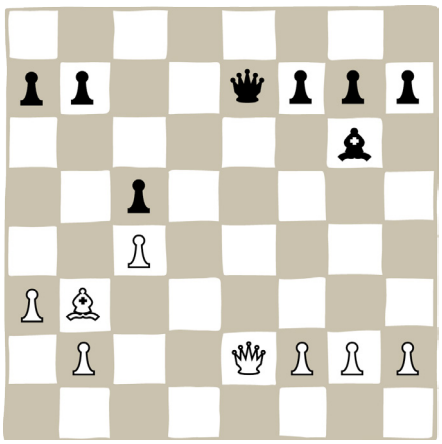

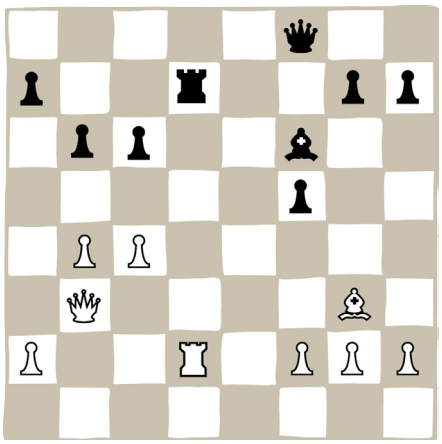

Señala en cada diagrama que puedes capturar con las piezas blancas.