Tercera evaluación

Nombre: _____

1. En todos estos diagramas le toca jugar a las negras. Escribe debajo de cada uno si el resultado de la partida es TABLAS o JAQUE MATE.

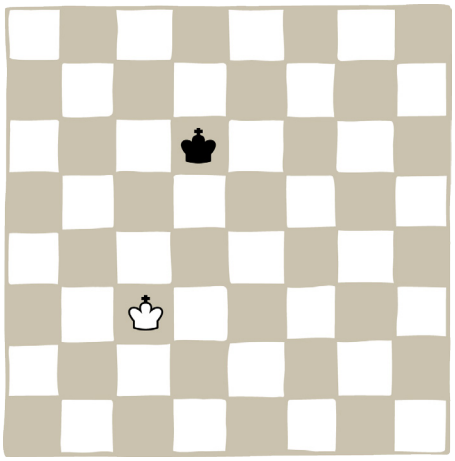

A. _____

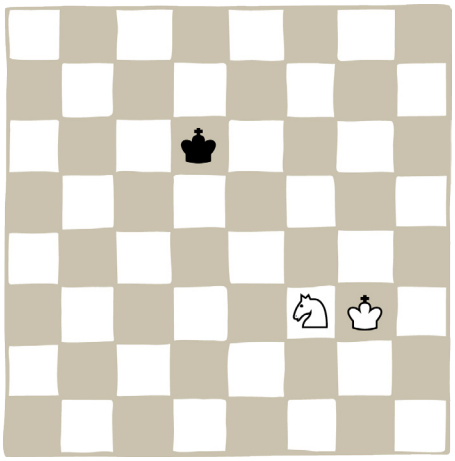

B. _____

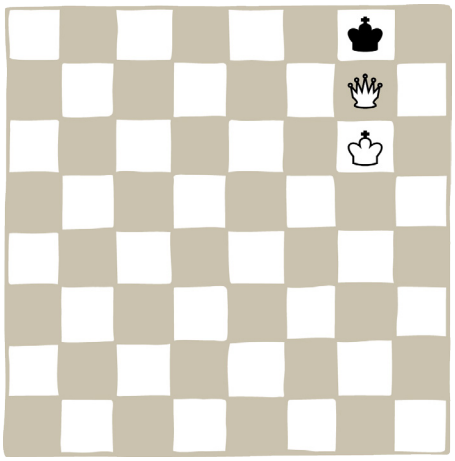

C. _____

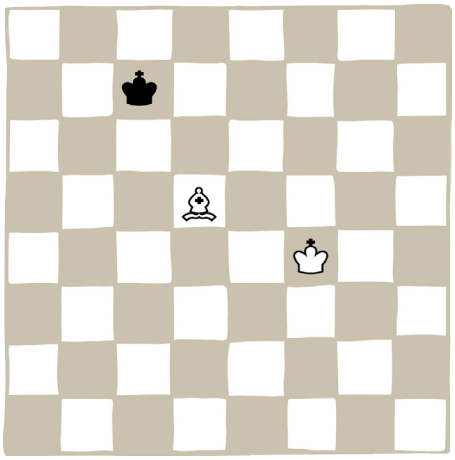

D. _____

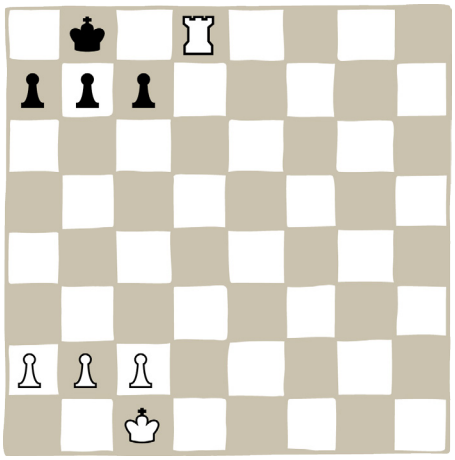

E. _____

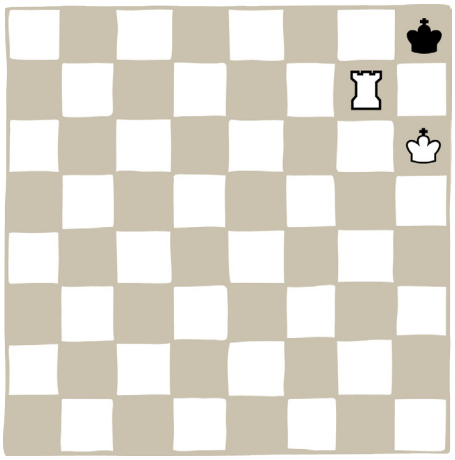

F. _____

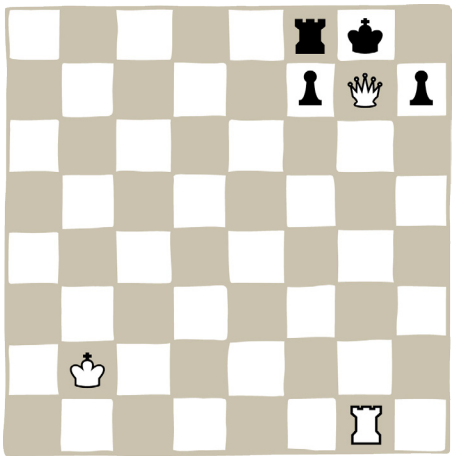

G. _____

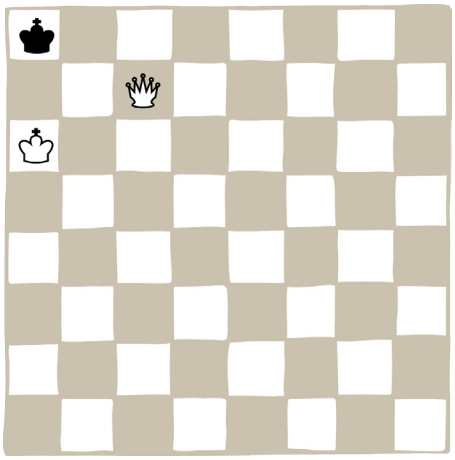

H. _____

2. Si ambos jugadores repiten tres veces las miasmas jugadas la partida es _____ .

3. ¿Dos jugadores puedes decidir que la partida es tablas por mutuo acuerdo?

_____